X класс

Уважаемый участник олимпиады!

Приветствуем твое участие в республиканской Олимпиаде по Истории и уверены, что любознательность, творческий подход и надлежащее применение приобретенных знаний по истории помогут тебе в достижении хороших результатов.

УДАЧИ!

Внимательно прочитай предложенные источники. На основе приобретенных знаний и навыков, ответь на предложенные задания.

ЗАДАНИЕ I (50 баллов)

Источник А. „И вот, захлестнутые радостью, мы подошли к Иерусалиму во вторник, за восемь дней до июньских ид1, и чудесным образом осадили [город]. Роберт Нормандский осадил его с северной стороны, возле церкви первомученика св. Стефана, где тот был побит камнями за Христа; к нему примыкал граф Роберт Фландрский. С запада осаждали [город] герцог Готфрид и Танкред. С юга, укрепившись на горе Сион, близ церкви св. Марии, матери божьей, где господь был на тайной вечере со своими учениками, вел осаду граф Сен-Жилль".

Аноним*, «Деяния франков и других иерусалимцев» Кн. X, гл. 37.*

Источник В. „Фридрих, божьею милостью, император римлян, всегда августейший, великий победитель врагов империи, счастливый покровитель христианства – Саладину, главе сарацин, мужу знаменитому, и который, по примеру Фараона, будет вынужден оставить преследование божьих детей

Мы получили с живейшим удовольствием грамоту, писанную вами, и наше величество находит ее достойною ответа. Ныне, так как вы осквернили св. землю и так как защита города Иисуса Христа составляет нашу обязанность, как главы империи, то мы извещаем вас, что если вы не оставите немедленно этой земли и не дадите нам должного удовлетворения, то мы, вспомоществуемые святостью Христа, предпримем войну со всеми ее случайностями и отправимся в поход в ноябрьские календы".

Гальфрид Винодел*, «Путь Ричарда, короля Англии в Святую землю»)*

Источник С. „128. Так вот, знайте, что они долго разглядывали Константинополь, те, кто его никогда не видел; ибо они не могли и вообразить себе, что где-либо на свете может существовать такой богатый город, когда увидели эти высокие стены и эти богатые башни, которыми весь кругом он был обнесен, и эти богатые дворцы, и эти высокие церкви, которых там было столько, что никто и представить себе не мог, если б не видел их собственными глазами,... И знайте, что не было столь храброго человека, чье сердце не дрогнуло бы... 182. В эту же ночь император Алексей Константинопольский взял из своих сокровищ, сколько мог унести, и увел с собою всех тех, которые пожелали уйти; он убежал и оставил город. Жители же города были весьма поражены; и они отправились к темнице, где находился, император Исаак, у которого были выколоты глаза. Его облачили в императорские одежды, … и подчинились ему как своему сеньору".

Villehardouin, *La conquete de Constantinople*

Nr.	Задание	Баллы	
1.	**Определи из текста *Источников А, В и С* процесс/феномен или историческое событие и назови его**: А. _____ - _____ В._____ - _____ С._____ - _____ **Аргументируй свое мнение относительно *Источника А*.** _____ _____ _____ _____ _____ _____	L 0 1 2 3 4 5 6 7 8 9	L 0 1 2 3 4 5 6 7 8 9
2.	**2.1**. **Заполни предложенную ниже таблицу. Используй *источники А, В и С* для определения и объяснения понятий в историческом контексте.**	L 0 1 2 3 4 5 6 7 8 9 10 11 12 13 14 15 16 17 18 19 20 21 22 23 24	L 0 1 2 3 4 5 6 7 8 9 10 11 12 13 14 15 16 17 18 19 20 21 22 23 24

№	Исторические понятия	Страна или географическая зона, к которой относятся	Историческое время	Понятие в историческом контексте
1	**Крестóвые походы**			
2	**сарацин**			
3	**Святая Земля**			
4	**Латинская империя / Латинская Романия**			

	2.2. **Укажи, опираясь на текст *Источников А* и *С*, по одному основанному *государству крестоносцев* в результате описанных событий. Аргументируй, ссылаясь на историческое время и пространство.** **Источник А.** _____ _____ _____ _____ **Источник С.** _____ _____ _____ _____		
3.	**3.1**. **Определи и датируй из текста *Источников В* и *С*, два крестовых похода, подтверждая твое мнение одним аргументом.** **Источник В.** _____ Аргумент _____ _____ _____ _____ _____ **Источник С**. _____ Аргумент _____ _____ _____ _____ _____ **3.2. Аргументируй свою точку зрения относительно *экономических последствий крестовых походов*.** _____ _____ _____ _____ _____	L 0 1 2 3 4 5 6 7 8 9 10 11 12 13 14 15 16 17	L 0 1 2 3 4 5 6 7 8 9 10 11 12 13 14 15 16 17

4	**TEMA II (24 балла)**	L	L
		0	0
		1	1
		2	2
		3	3
		4	4
		5	5
		6	6
		7	7
		8	8
		9	9
		10	10
		11	11
		12	12
		13	13
		14	14
		15	15
		16	16
		17	17
		18	18
		19	19
		20	20
		21	21
		22	22
		23	23
		24	24

D1. 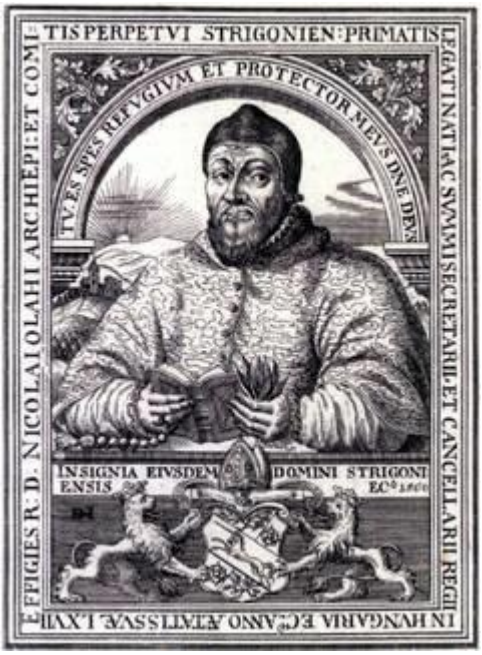

D2. 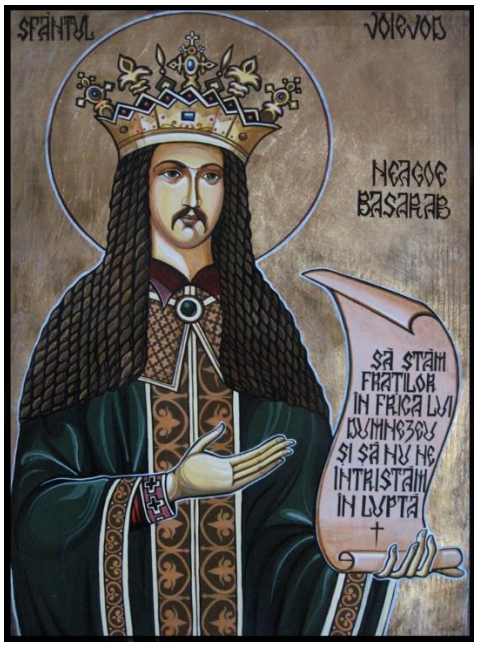

D3. 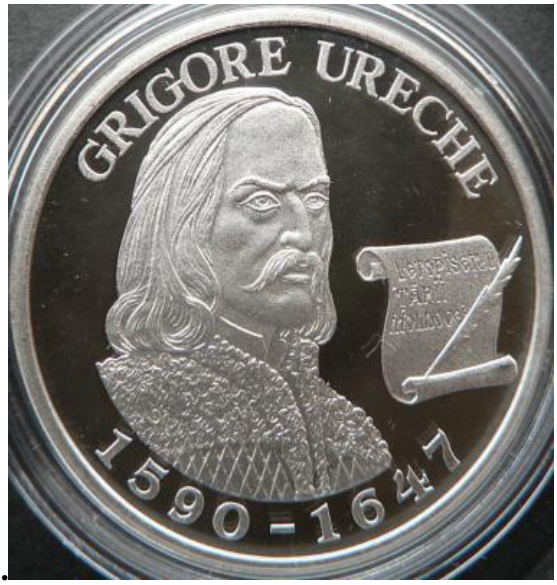

D4. 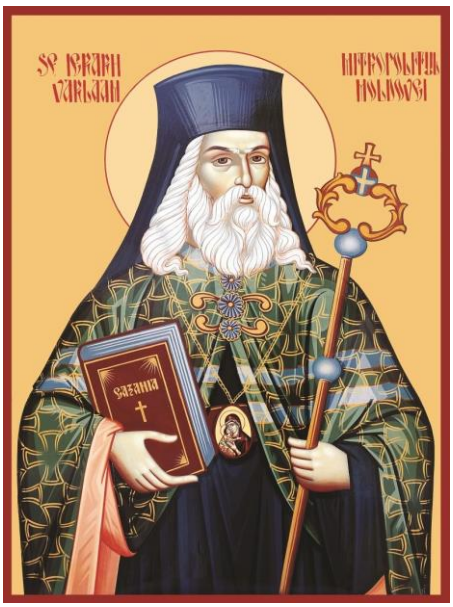

4.1. Определи исторические личности.

D1 - _____

D2 - _____

D3 - _____

D4 - _____

4.2. Заполни таблицу ***Гуманистическая литература в румынском пространстве*** **. Аргументируй, с помощью двух доказательств, важность каждой указанной работы важность работы для румынской культуры.**

Личность	**Страна или географическая зона, к которой относится**	**Исторический период (годы, десятилетия, века)**	**Название работы**	**Аргументация важности с помощью 2 доказательств**
D1				1. 2.
D2				1. 2.
D3				1. 2.
D4				1. 2.

Задание III (20 баллов)

5. ***Источник* E.**

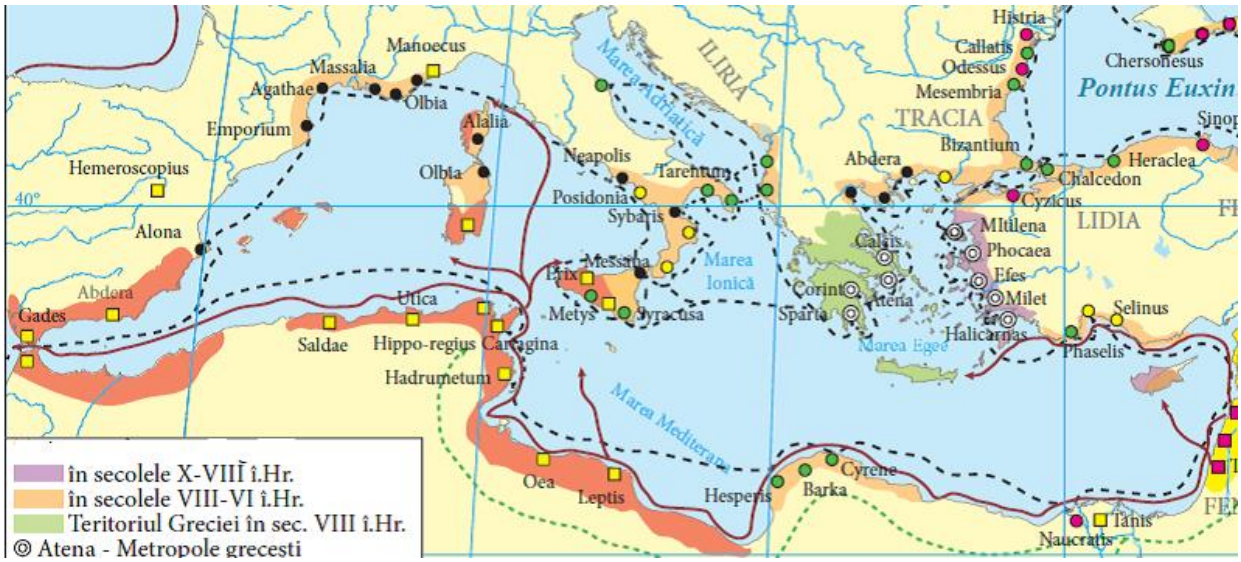

***Источник* F.**

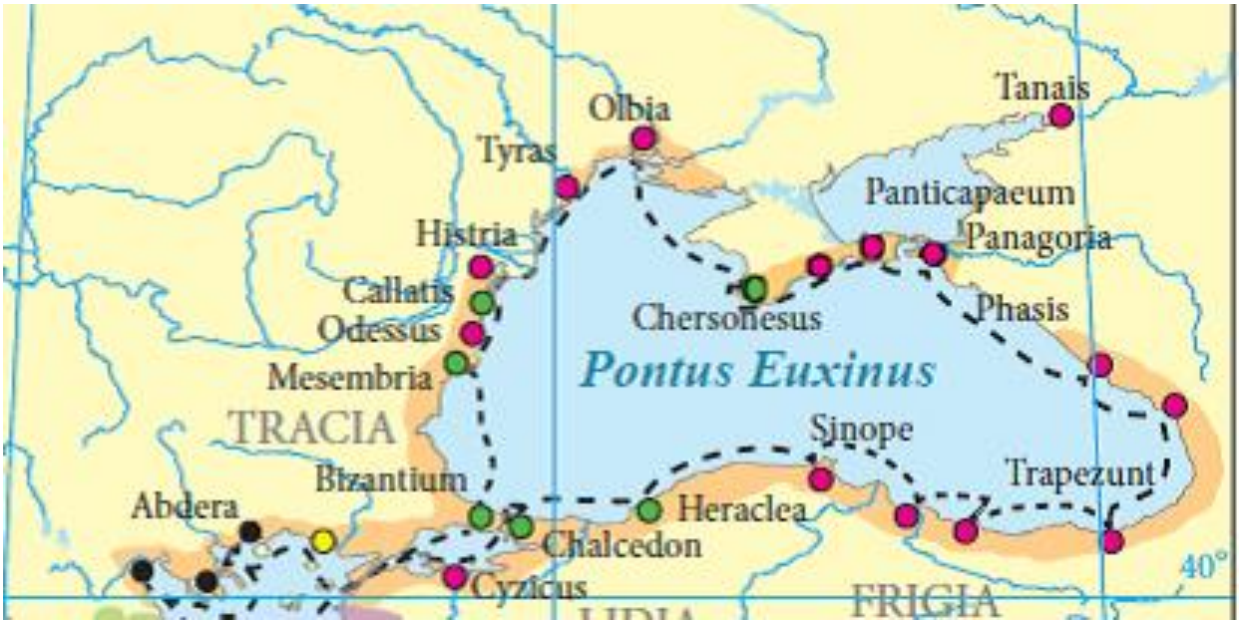

5.1. Изучи *источник E.* Установи и назови отраженный процесс. Аргументируй одну причину указанного тобой исторического процесса.

E. _____

Причина _____

_____

_____

_____

L	L
0	0
1	1
2	2
3	3
4	4
5	5
6	6
7	7
8	8
9	9
10	10
11	11
12	12
13	13
14	14
15	15
16	16
17	17
18	18
19	19
20	20

5.2. **Изучи *источник F.* Установи и назови отраженный процесс/феномен или историческое событие. Аргументируй одно последствие указанного тобой исторического события, процесса/феномена.**

F._____

*Последствие*_____

_____

_____

_____

5.3. Сформулируй причинно-следственную связь/взаимосвязь событий между историческим процессом, представленном в *источнике E* и историческим событием/ процессом/феноменом, представленном в *источнике F*, ссылаясь на румынское пространство.

_____

_____

_____

_____

_____

5.4. Продемонстрируй причинно-следственную связь/ взаимосвязь событий, соблюдая предложенный алгоритм:

презентация исторического времени и пространства причинно-следственной связи; аргументация причинно-следственной связи; определение причины через использование исторического факта/ события, которое вызвало причинно-следственную связь;- определение границ причинно-следственной связи с указанием не менее двух направлений греческой колонизации, двух колоний основанных в румынском пространстве, двух личностей, двух хронологических дат, двух исторических понятий; определение единовременных и перспективных последствий; формулирование вывода.

_____

_____

_____

_____

_____

_____

_____

_____

_____

_____

_____

_____

_____

_____

	_____ _____ _____ _____		
	Задание IV (44 баллов)		
6	**На основе своих знаний напиши структурированное эссе, объемом в 1,5 страницы на тему:** **Формирование румынских средневековых государств – результат внешних или внутренних факторов?** ***При написании эссе учитывай следующие критерии:*** ***<u>A.</u>*** *Логическое изложение событий, правильное размещение во времени и пространстве событий и исторических деятелей, использование исторического языка, использование хронологических дат (минимум две); использование минимум двух исторических личностей, презентация и аргументация двух причинно-следственных связей.(14 баллов)* ***<u>B.</u>*** *Представление исторической эпохи и исторического пространства; представление исследуемой темы с учетом принципа от национального к универсальному; представление внутреннего и внешнего контекста событий; установление и аргументация внутренних причин процессов/ феноменов/событий; установление и аргументация внешних причин процессов/ феноменов/событий; определение и аргументация единовременных и долгосрочных последствий; выделение общих аспектов (минимум два), выделение различных аспектов (минимум два), формулирование и аргументация собственной точки зрения и выводов по предложенной теме.(27 баллов)* ***<u>C.</u>*** *Логическое структурирование текста (введение, содержание и заключение), соблюдение указанного объема. (3 балла)* _____	L 0 1 2 3 4 5 6 7 8 9 10 11 12 13 14 15 16 17 18 19 20 21 22 23 24 25	L 0 1 2 3 4 5 6 7 8 9 10 11 12 13 14 15 16 17 18 19 20 21 22 23 24 25

		26	26
		27	27
		28	28
		29	29
		30	30
		31	31
		32	32
		33	33
		34	34
		35	35
		36	36
		37	37
		38	38
		39	39
		40	40
		41	41
		42	42
		43	43
		44	44
	Итого (138 баллов)		